Σπάζω τον δεύτερο αριθμό. Από τον πρώτο κατεβαίνω και φτάνω στο 10. Βρίσκω πόσο κάνουν. Βλέπω και το παράδειγμα.

14 - 6 = 8

4 2

14 - 4 - 2 = 8

12 - 5 = ____

18 - 6 = ____

13 - 4 = ____

15 - 7 = ____

15 - 8 = ____

14 - 7 = ____

11 - 6 = ____

Όνομα: _____